БРОЈЕВИ ДО 100

Упиши бројеве који недостају

1	2		4	5			8		10
11		13			16		18	19	
21	22		24		26	27		29	30
		33	34	35		37		39	
41	42			45		47	48		50
51		53	54	55	56			59	60
61	62	63		65		67			70
71		73	74		76		78		
	82	83		85	86	87	88		90
91			94	95		97		99	

БРОЈ ИЗМЕЂУ

Упиши број који се налази између два броја.

2		4
7		9
3		5
6		8

БРОЈ ИЗМЕЂУ

Упиши број који се налази између два броја.

11		13

15		17

12		14

14		16

Откривалица

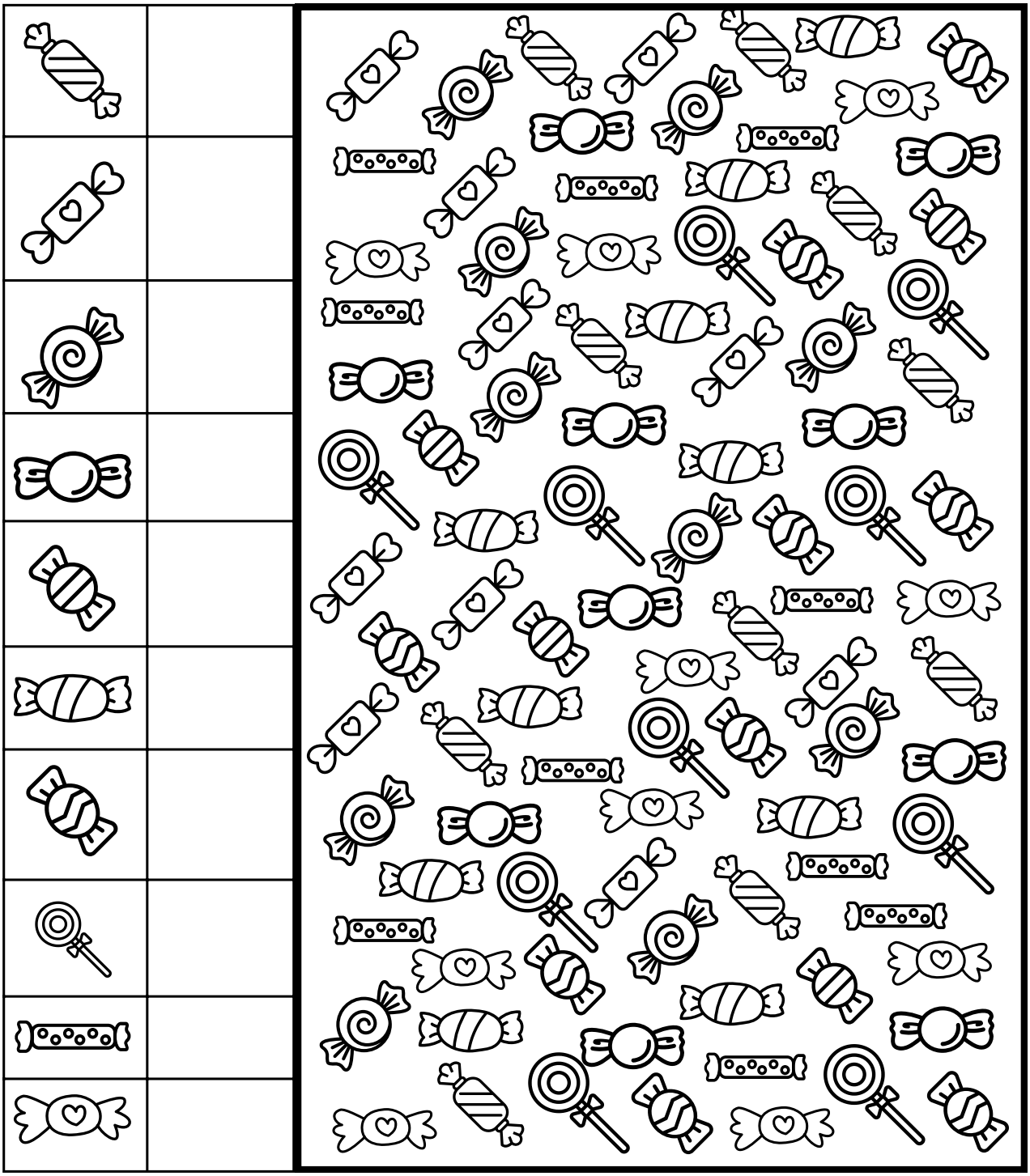

Преброј колико има бомбона, упиши број и обој.

ОТКРИВАЛИЦА- ПРОЛЕЋЕ

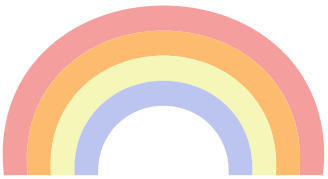

Преброј колико има елемената, упиши број и обој их.

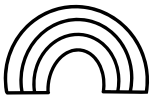	
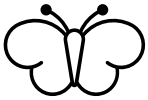	
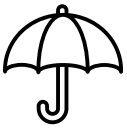	
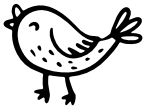	
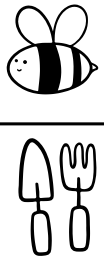	
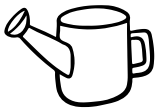	
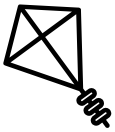	
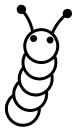	
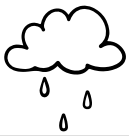	

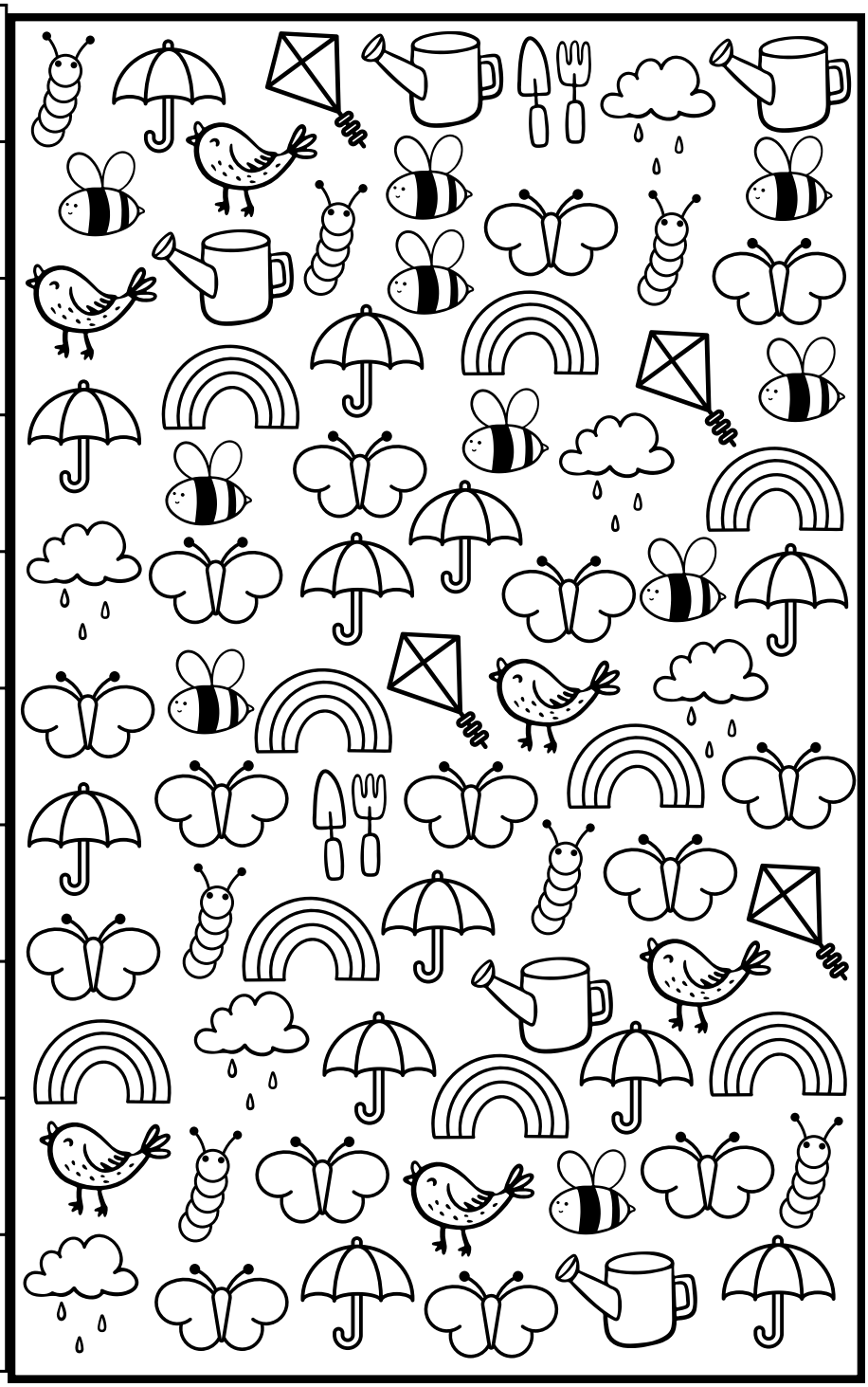

ОТКРИВАЛИЦА-ЈЕСЕН

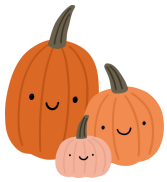

Преброј колико има елемената, упиши број и обој их.

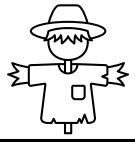	
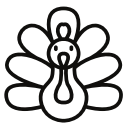	
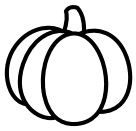	
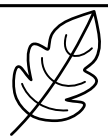	
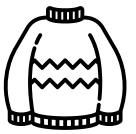	
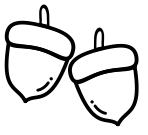	
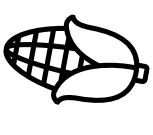	
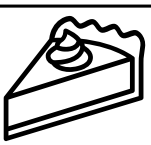	
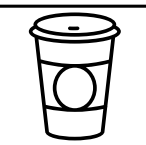	

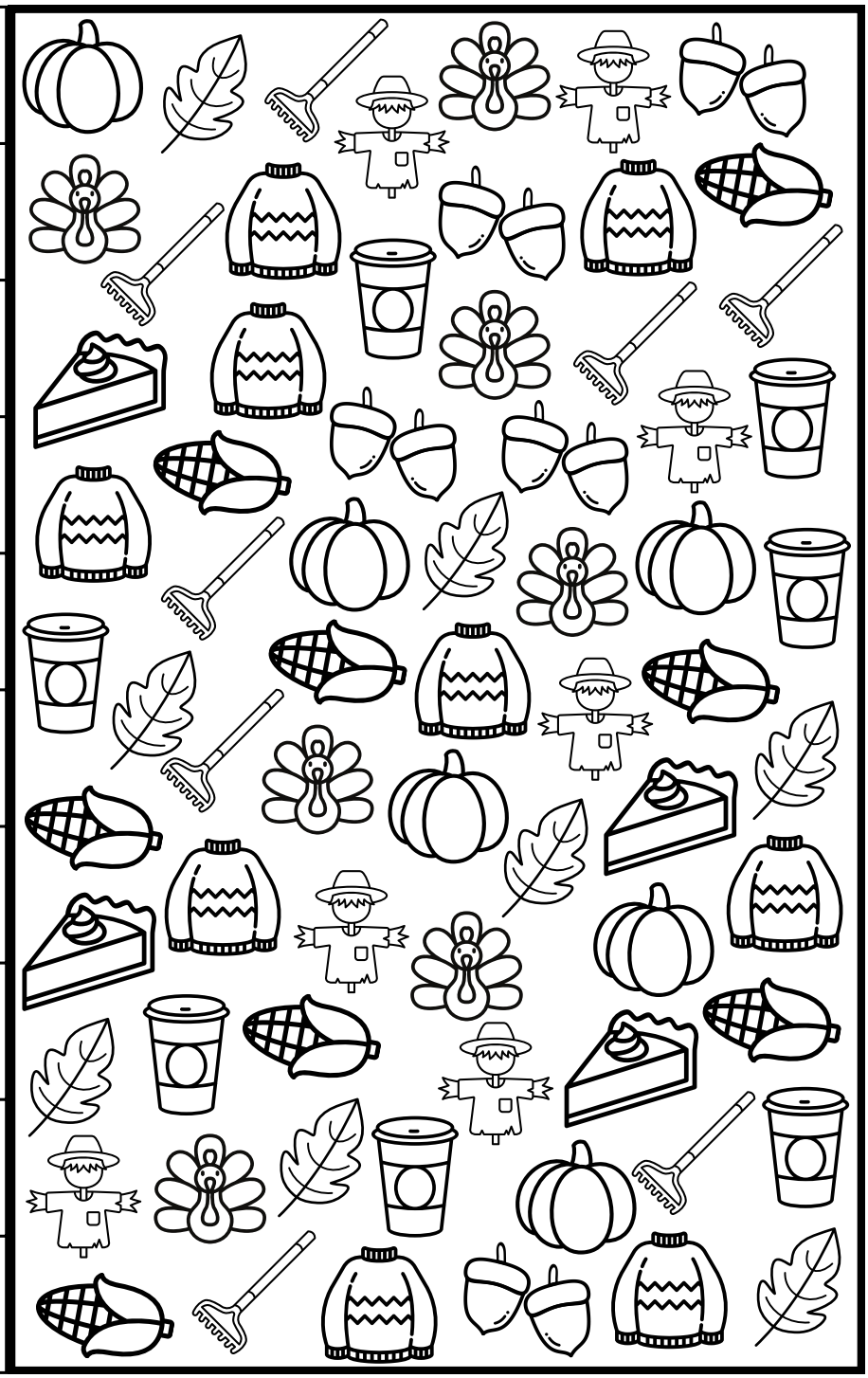

ОТКРИВАЛИЦА- ЗИМА

Преброј колико има елемената, упиши број и обој их.

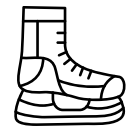	
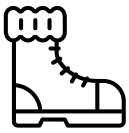	
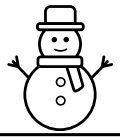	
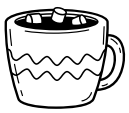	
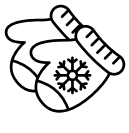	
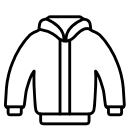	
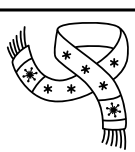	
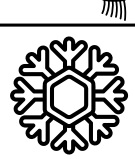	
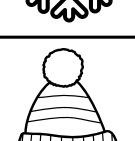	
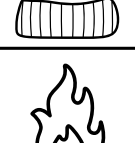	

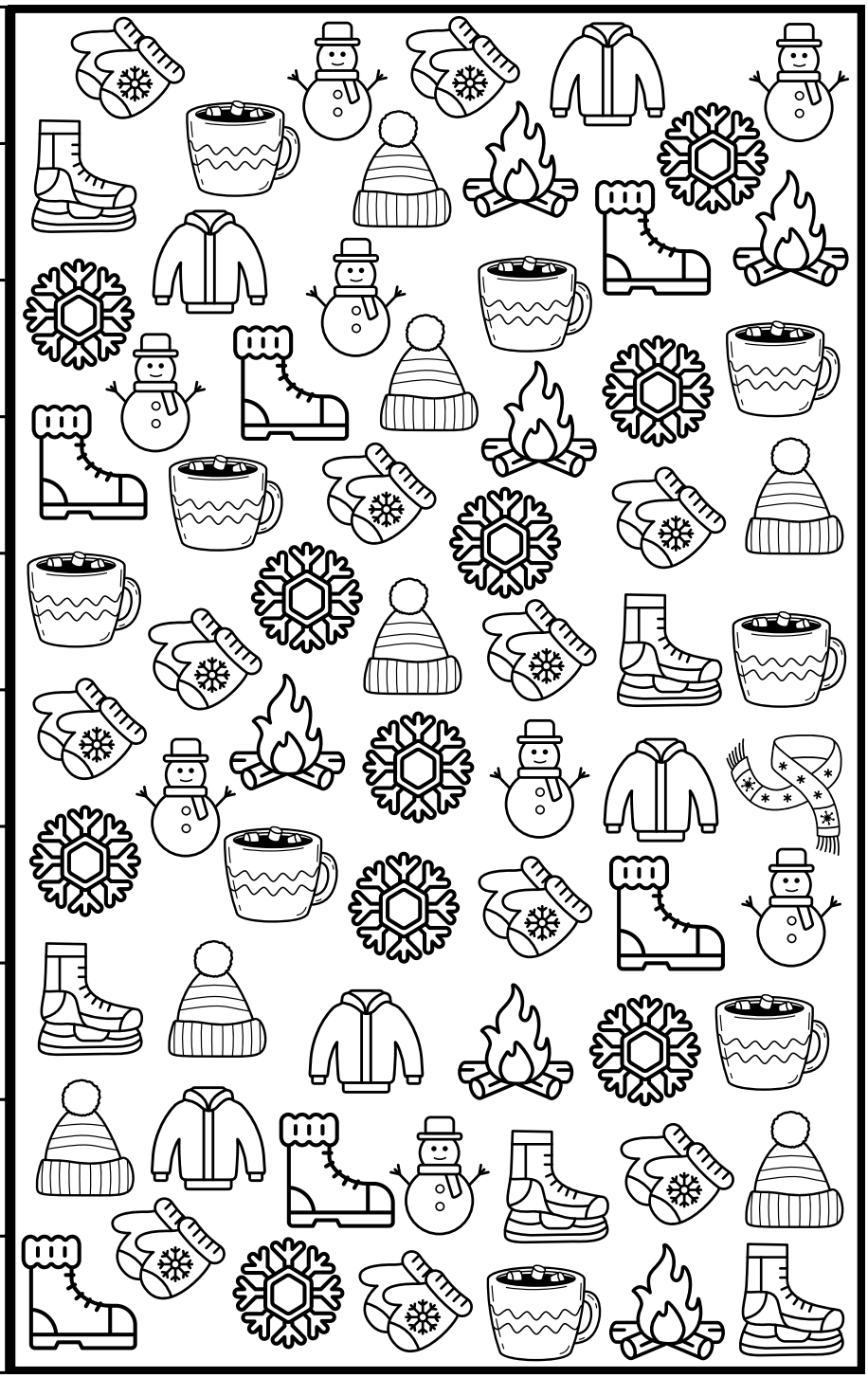

ДЕСЕТИЦЕ И ЈЕДИНИЦЕ

Напиши број који је представљен коцкицама.

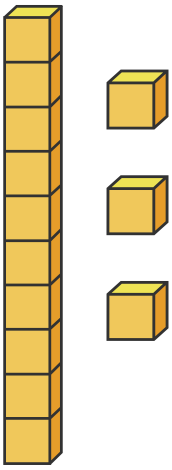		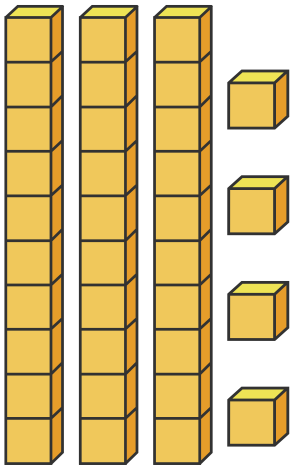	
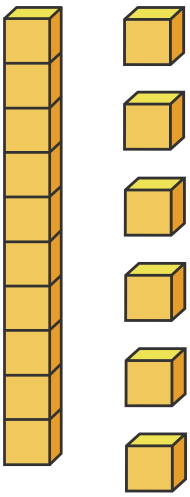		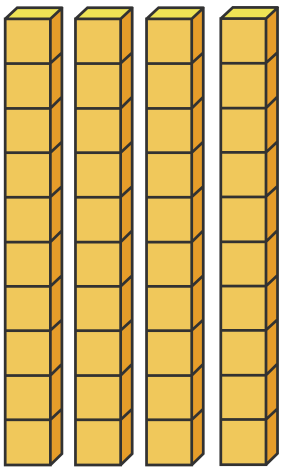	
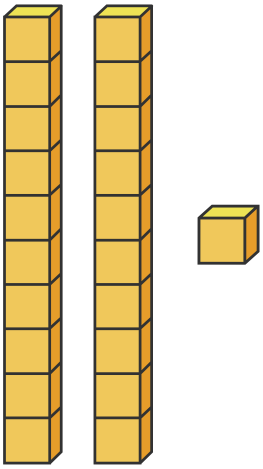		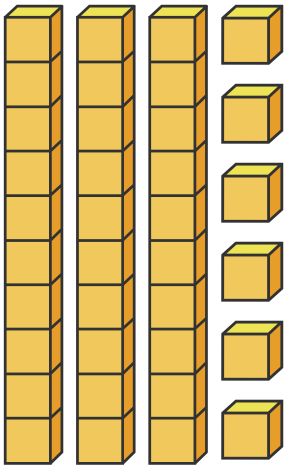	

Десетице и јединице

Упиши колико дати број има десетица, а колико јединица.

1 **45 =**

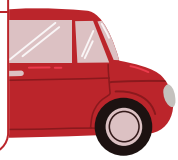

Десетице	Јединице

2 **16 =**

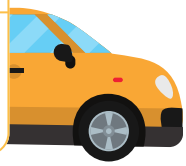

Десетице	Јединице

3 **5 =**

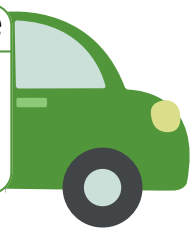

Десетице	Јединице

4 **93 =**

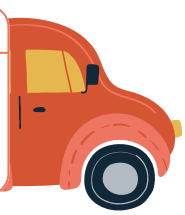

Десетице	Јединице

5 **55 =**

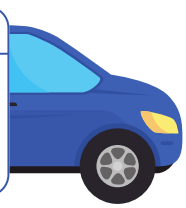

Десетице	Јединице

6 **28=**

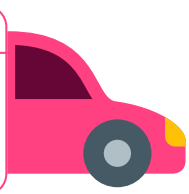

Десетице	Јединице

7 **8 =**

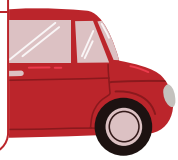

Десетице	Јединице

8 **10 =**

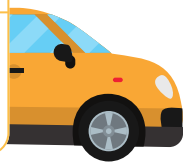

Десетице	Јединице

9 **30 =**

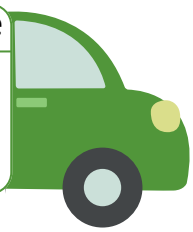

Десетице	Јединице

10 **17=**

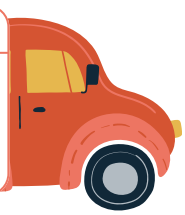

Десетице	Јединице

11 **84 =**

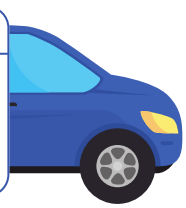

Десетице	Јединице

12

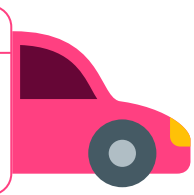

100=

Десетице	Јединице

БРОЈ ИСПРЕД- ПРЕТХОДНИК

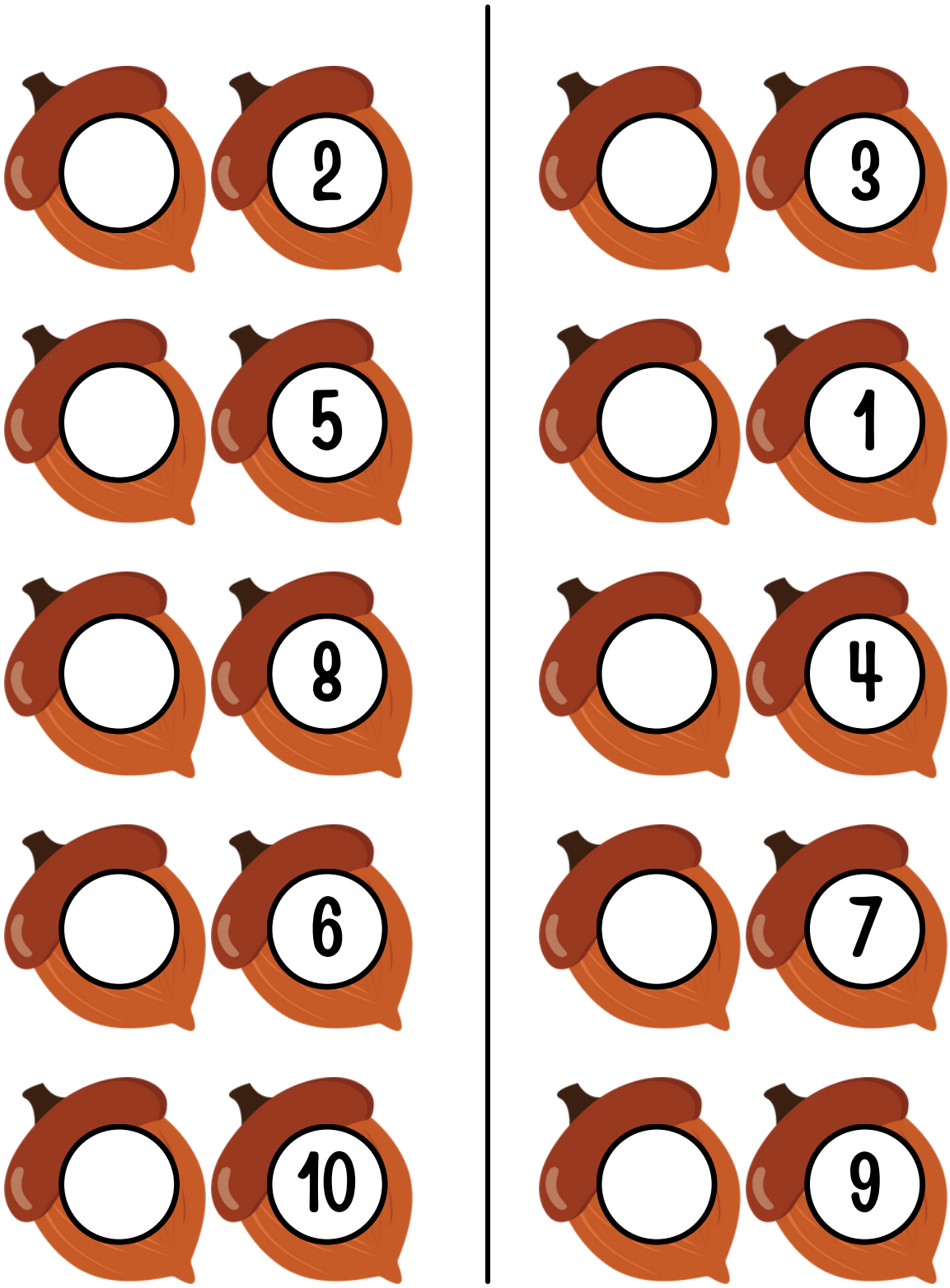

Упиши број који је испред (претходник) датог броја.

БРОЈ ИЗА-СЛЕДБЕНИК

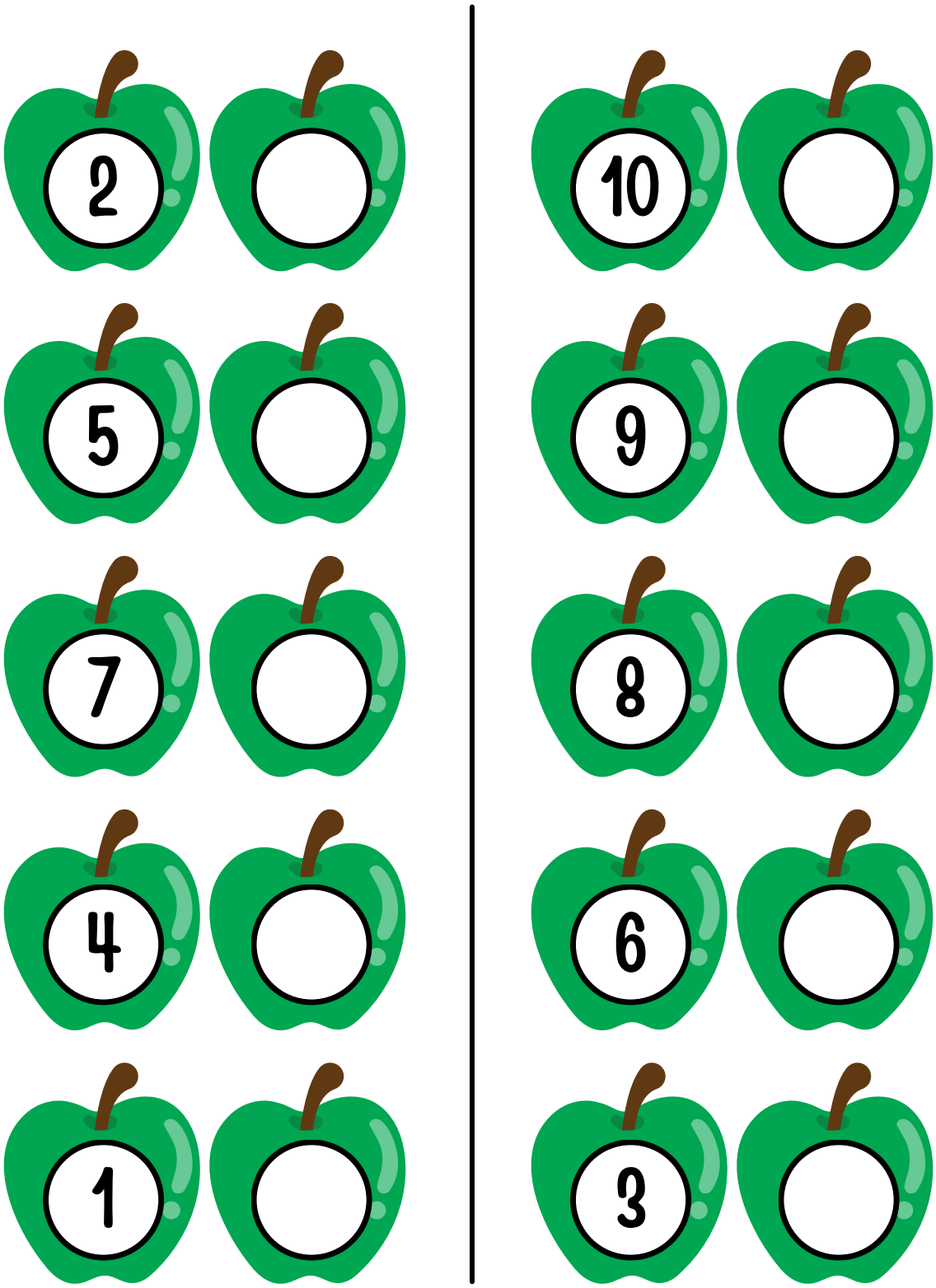

Упиши број који је иза (следбеник) датог броја

ПРЕТХОДНИК И СЛЕДБЕНИК

Напиши број који је претходник и следбеник датом броју.

	8	
	5	
	3	
	7	
	9	
	6	

ПРЕТХОДНИК И СЛЕДБЕНИК

Напиши број који је претходник и следбеник датом броју.

	19	
	12	
	14	
	11	
	16	
	18	

Име: _____

БРОЈИМО ПО 5

Упиши бројеве који недостају.

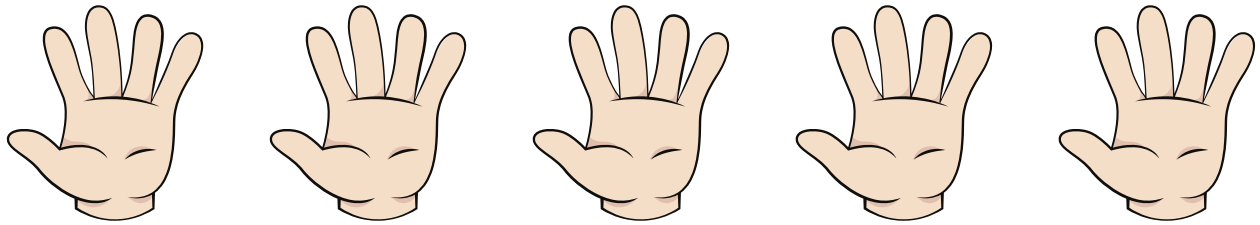

_____ _____ 15 _____ _____

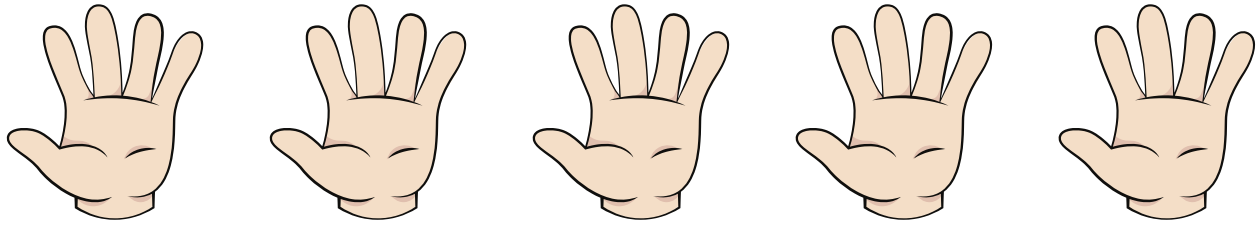

_____ _____ _____ 45 _____

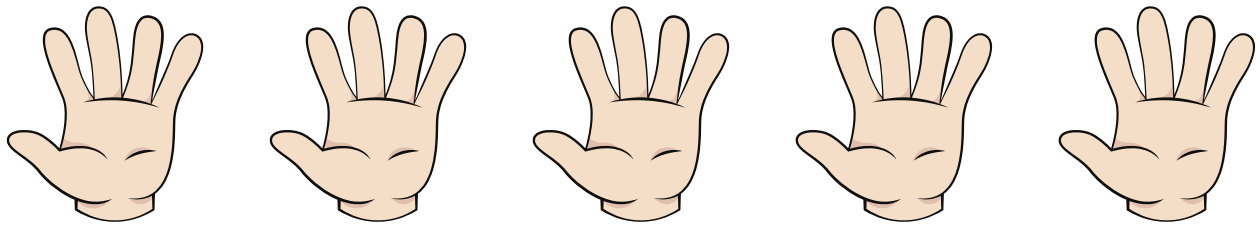

55 _____ _____ _____ _____

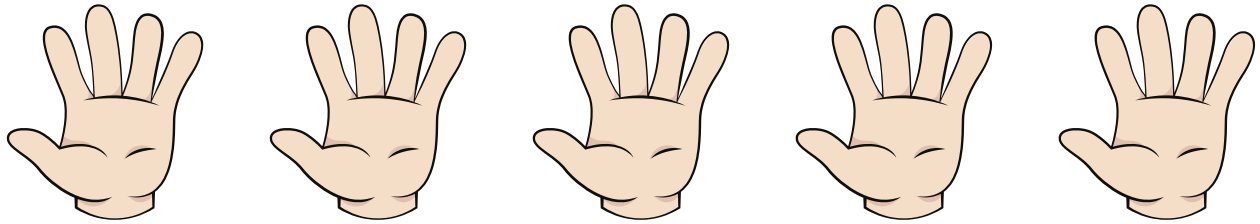

_____ _____ _____ _____ 100